Miejsce na naklejkę z kodem szkoły

dysleksja ☐

PRÓBNY EGZAMIN MATURALNY Z MATEMATYKI

POZIOM PODSTAWOWY

LISTOPAD ROK 2006

Czas pracy 120 minut

Instrukcja dla zdającego

1. Sprawdź, czy arkusz egzaminacyjny zawiera 15 stron (zadania 1 – 11). Ewentualny brak zgłoś przewodniczącemu zespołu nadzorującego egzamin.
2. Rozwiązania zadań i odpowiedzi zamieść w miejscu na to przeznaczonym.
3. W rozwiązaniach zadań przedstaw tok rozumowania prowadzący do ostatecznego wyniku.
4. Pisz czytelnie. Używaj długopisu/pióra tylko z czarnym tuszem/atramentem.
5. Nie używaj korektora, a błędne zapisy przekreśl.
6. Pamiętaj, że zapisy w brudnopisie nie podlegają ocenie.
7. Możesz korzystać z zestawu wzorów matematycznych, cyrkla i linijki oraz kalkulatora.
8. Wypełnij tę część karty odpowiedzi, którą koduje zdający. Nie wpisuj żadnych znaków w części przeznaczonej dla egzaminatora.
9. Na karcie odpowiedzi wpisz swoją datę urodzenia i PESEL. Zamaluj ■ pola odpowiadające cyfrom numeru PESEL. Błędne zaznaczenie otocz kółkiem ◉ i zaznacz właściwe.

Życzymy powodzenia!

Za rozwiązanie wszystkich zadań można otrzymać łącznie **50 punktów**

Wypełnia zdający przed rozpoczęciem pracy

PESEL ZDAJĄCEGO

KOD ZDAJĄCEGO

Zadanie 1. *(3 pkt)*

Wzrost kursu euro w stosunku do złotego spowodował podwyżkę ceny wycieczki zagranicznej o 5%. Ponieważ nowa cena nie była zachęcająca, postanowiono obniżyć ją o 8%, ustalając cenę promocyjną równą 1449 zł. Oblicz pierwotną cenę wycieczki dla jednego uczestnika.

Zadanie 2. *(4 pkt)*

Dany jest kwadrat o boku długości a. W prostokącie $ABCD$ bok AB jest dwa razy dłuższy niż bok kwadratu, a bok AD jest o 2 cm krótszy od boku kwadratu. Pole tego prostokąta jest o 12 cm^2 większe od pola kwadratu. Oblicz długość boku kwadratu.

Zadanie 3.

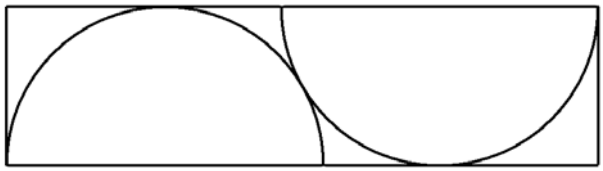

(5 pkt)

Z prostokąta o szerokości 60 cm wycina się detale w kształcie półkola o promieniu 60 cm. Sposób wycinania detali ilustruje poniższy rysunek.

Oblicz najmniejszą długość prostokąta potrzebnego do wycięcia dwóch takich detali. Wynik zaokrąglij do pełnego centymetra.

Zadanie 4. *(3 pkt)*

Wielomian $W(x) = -2x^4 + 5x^3 + 9x^2 - 15x - 9$ jest podzielny przez dwumian $(2x+1)$. Wyznacz pierwiastki tego wielomianu.

Zadanie 5. *(5 pkt)*

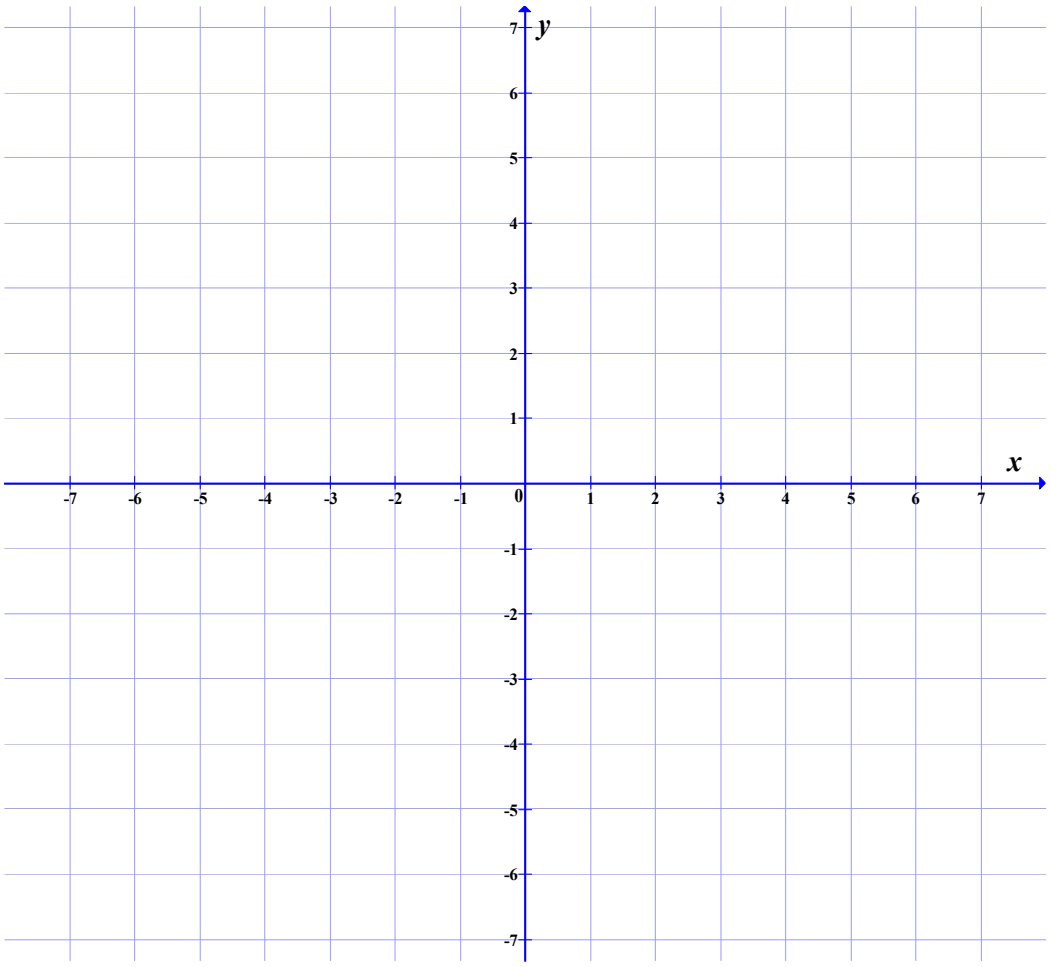

Dane są proste o równaniach $2x - y - 3 = 0$ i $2x - 3y - 7 = 0$.

a) Zaznacz w prostokątnym układzie współrzędnych na płaszczyźnie kąt opisany układem nierówności $\begin{cases} 2x - y - 3 \le 0 \\ 2x - 3y - 7 \le 0 \end{cases}$.

b) Oblicz odległość punktu przecięcia się tych prostych od punktu $S = (3, -8)$.

Zadanie 6. *(5 pkt)*

W urnie znajdują się kule z kolejnymi liczbami 10, 11, 12, 13, ..., 50, przy czym kul z liczbą 10 jest 10, kul z liczbą 11 jest 11 itd., a kul z liczbą 50 jest 50. Z urny tej losujemy jedną kulę. Oblicz prawdopodobieństwo, że wylosujemy kulę z liczbą parzystą.

Zadanie 7. *(6 pkt)*

W graniastosłupie prawidłowym czworokątnym przekątna podstawy ma długość 8 cm i tworzy z przekątną ściany bocznej, z którą ma wspólny wierzchołek kąt, którego cosinus jest równy $\frac{2}{3}$. Oblicz objętość i pole powierzchni całkowitej tego graniastosłupa.

Zadanie 8.

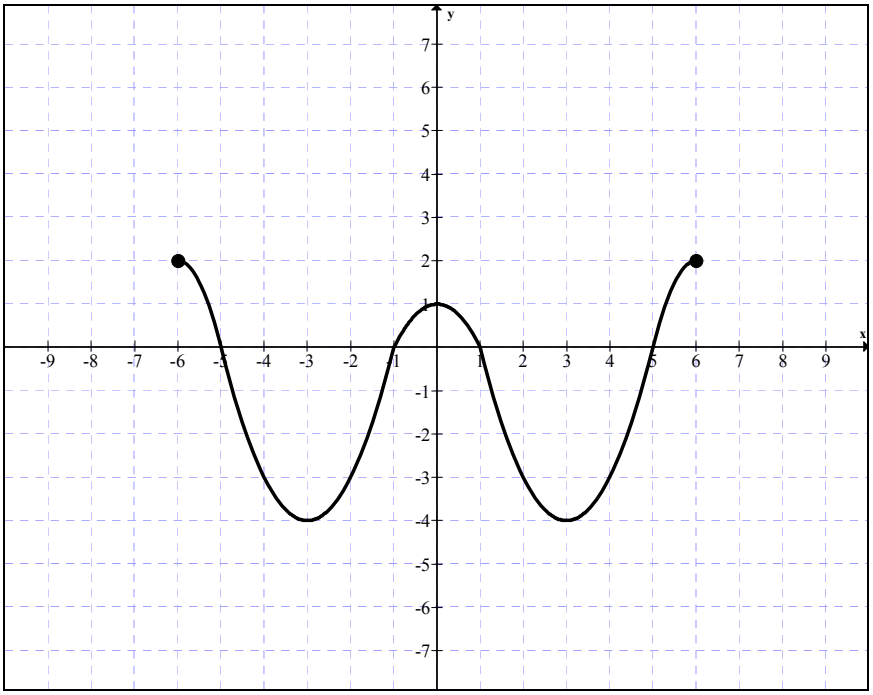

(5 pkt)

Dany jest wykres funkcji $y = f(x)$ określonej dla $x \in \langle -6, 6 \rangle$.

Korzystając z wykresu funkcji zapisz:

a) maksymalne przedziały, w których funkcja jest rosnąca,
b) zbiór argumentów, dla których funkcja przyjmuje wartości dodatnie,
c) największą wartość funkcji f w przedziale $\langle -5, 5 \rangle$,
d) miejsca zerowe funkcji $g(x) = f(x-1)$,
e) najmniejszą wartość funkcji $h(x) = f(x) + 2$.

Zadanie 9.

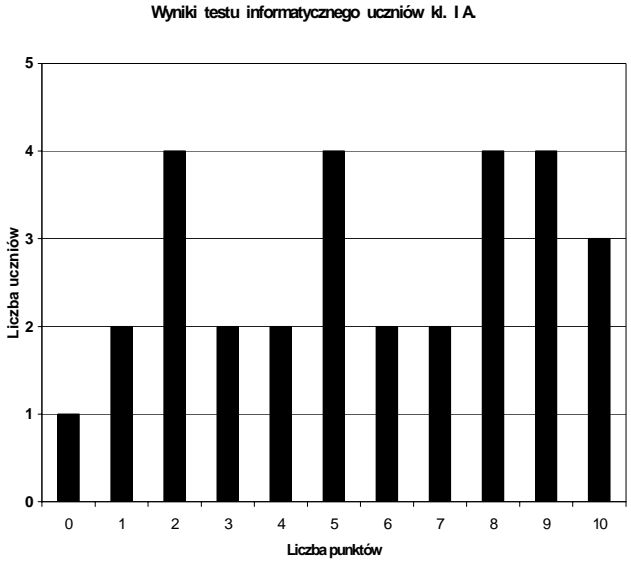

(4 pkt)

Nauczyciele informatyki, chcąc wyłonić reprezentację szkoły na wojewódzki konkurs informatyczny, przeprowadzili w klasach I A i I B test z zakresu poznanych wiadomości. Każdy z nich przygotował zestawienie wyników swoich uczniów w innej formie. Na podstawie analizy przedstawionych poniżej wyników obu klas:

a) oblicz średni wynik z testu każdej klasy,
b) oblicz, ile procent uczniów klasy I B uzyskało wynik wyższy niż średni w swojej klasie,
c) podaj medianę wyników uzyskanych w klasie I A.

Wyniki testu informatycznego uczniów kl. I B.

Liczba punktów	Liczba uczniów
0	1
1	2
2	1
3	2
4	1
5	2
6	4
7	4
8	1
9	2
10	5

Zadanie 10. *(6 pkt)*

Dane są zbiory:

$A = \{x \in R:\ |5 - x| \geq 3\}$, $B = \{x \in R:\ x^2 - 9 \geq 0\}$ i $C = \left\{x \in R:\ \frac{x+1}{x-1} \leq 1\right\}$.

a) Zaznacz na osi liczbowej zbiory A, B i C.

b) Wyznacz i zapisz za pomocą przedziału liczbowego zbiór $C \setminus (A \cap B)$.

zbiór *A*

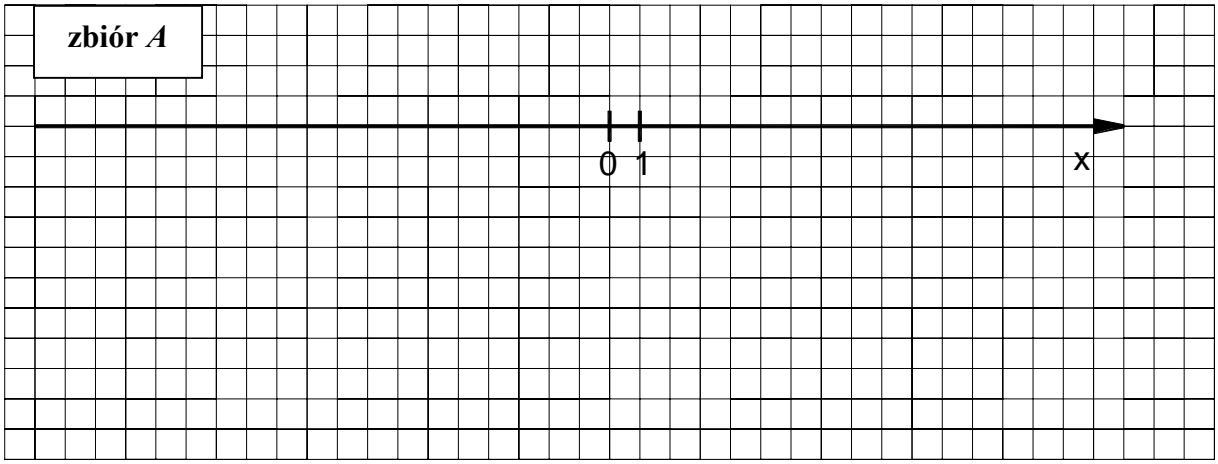

zbiór *B*

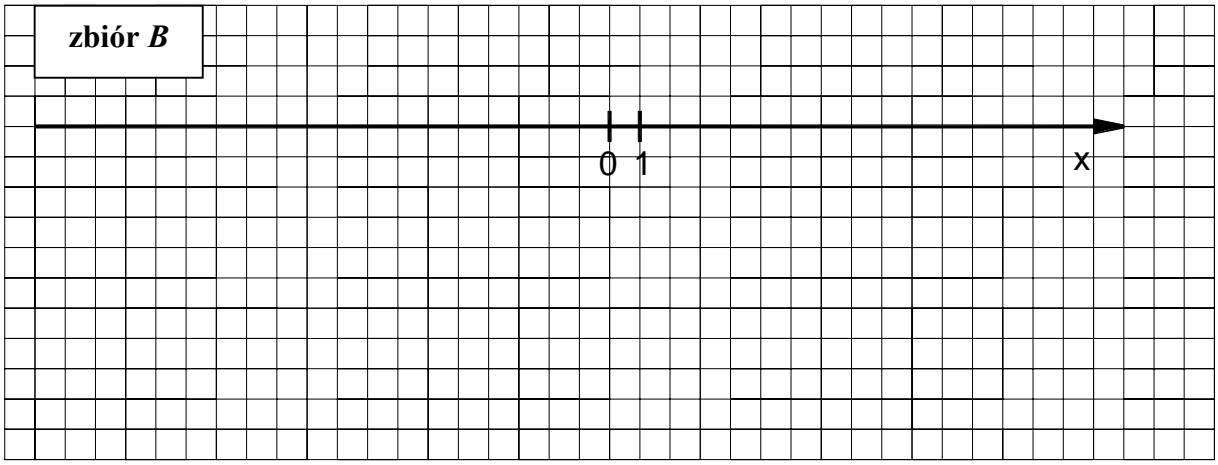

zbiór *C*

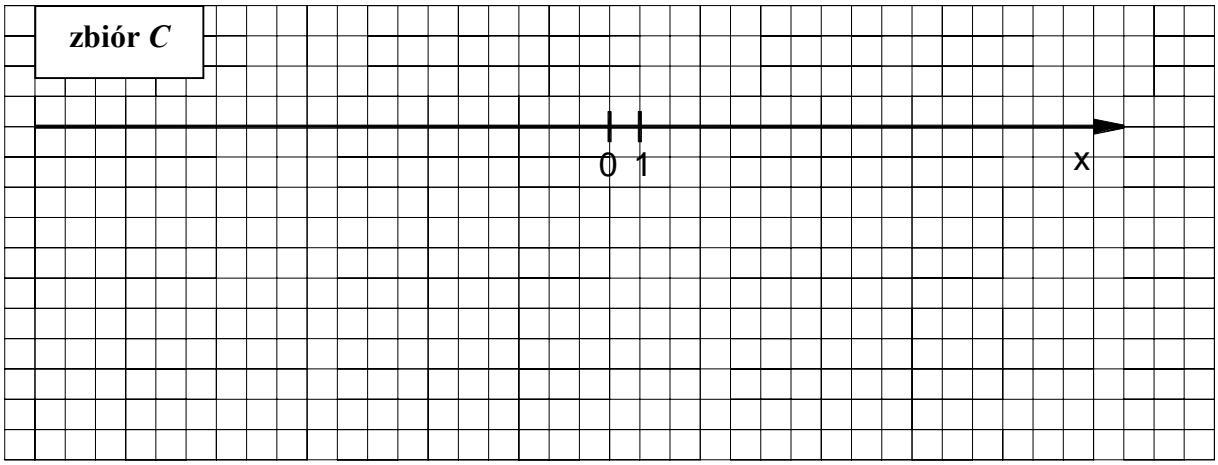

Zadanie 11. *(4 pkt)*

Funkcja f przyporządkowuje każdej liczbie rzeczywistej x z przedziału $\langle -4, -2 \rangle$ połowę kwadratu tej liczby pomniejszoną o 8.

a) Podaj wzór tej funkcji.
b) Wyznacz najmniejszą wartość funkcji f w podanym przedziale.

BRUDNOPIS